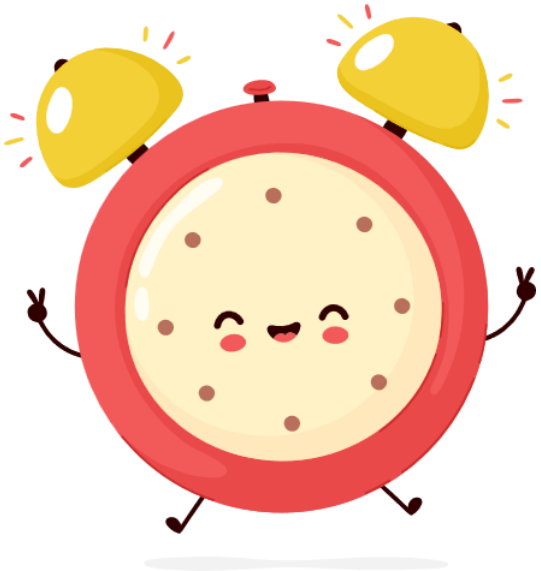

KHỞI ĐỘNG

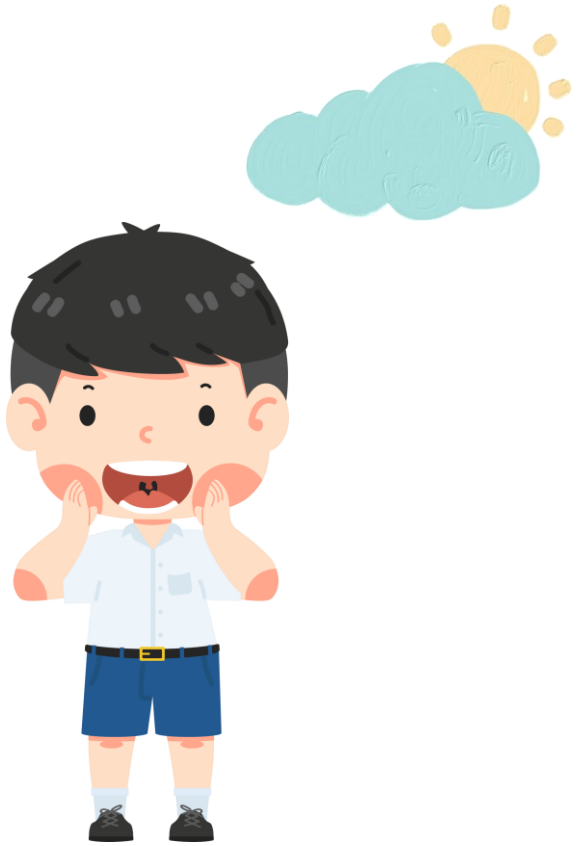

GAME: TÌM TRỨNG VÀNG

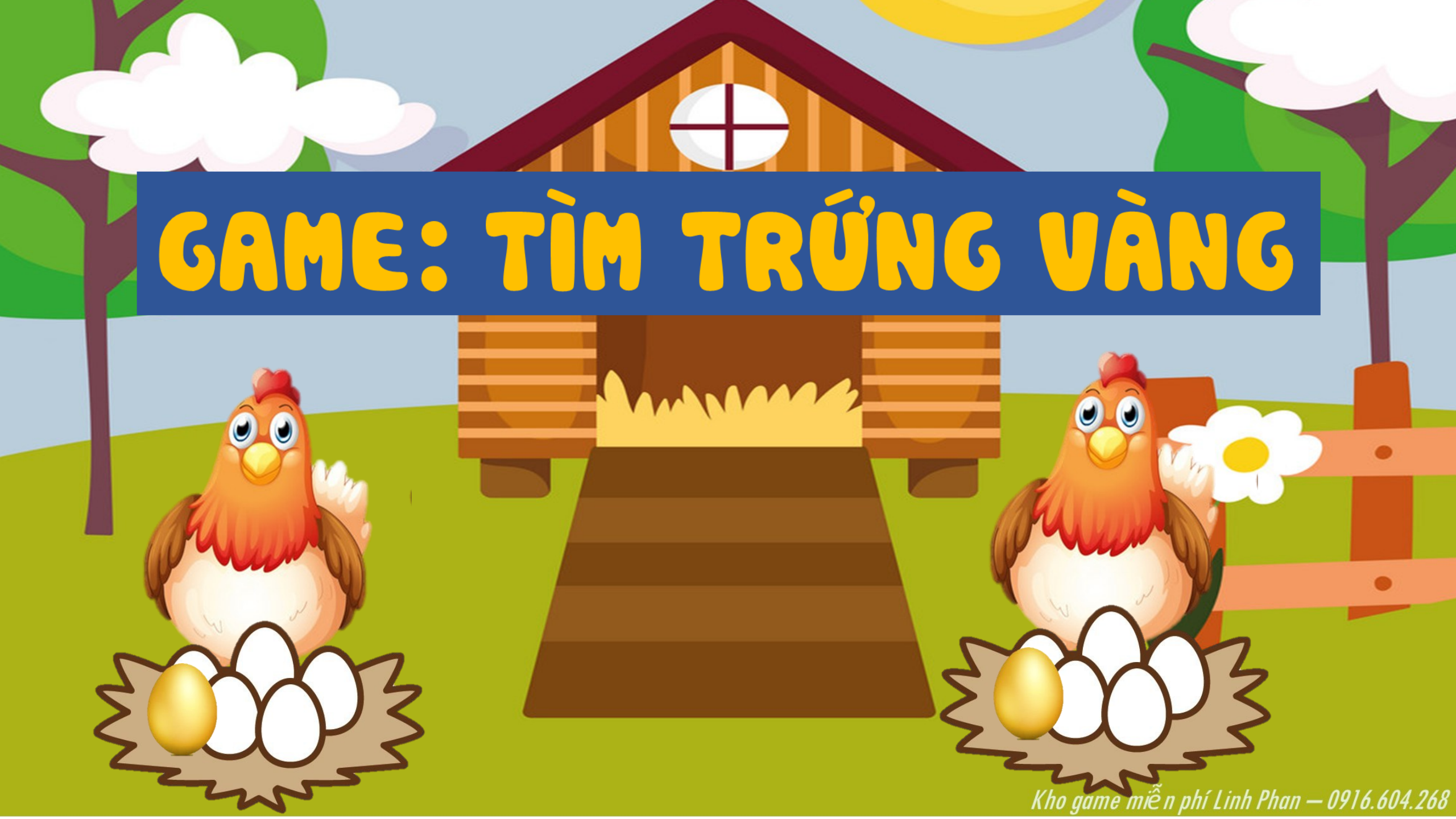

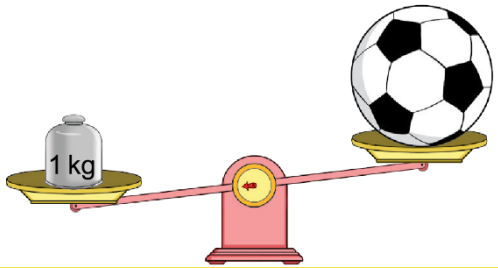

Đúng hay sai?

Quả bóng nhẹ hơn 1 kg

A. Đúng

B. Sai

Đúng hay sai?

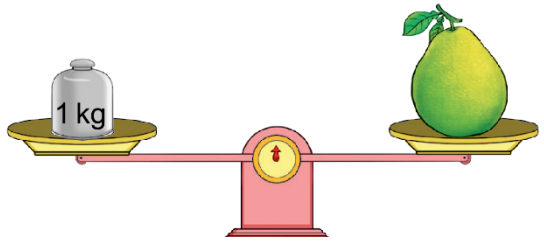

Quả bưởi nặng hơn 1 kg

A. Đúng

B. Sai

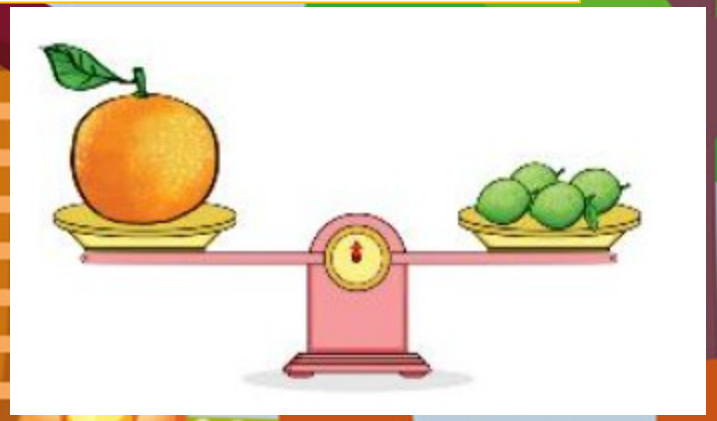

Đúng hay sai?

Quả cam nặng bằng 3 quả chanh.

A. Sai

B. Đúng

TẠM BIỆT CÁC BẠN!

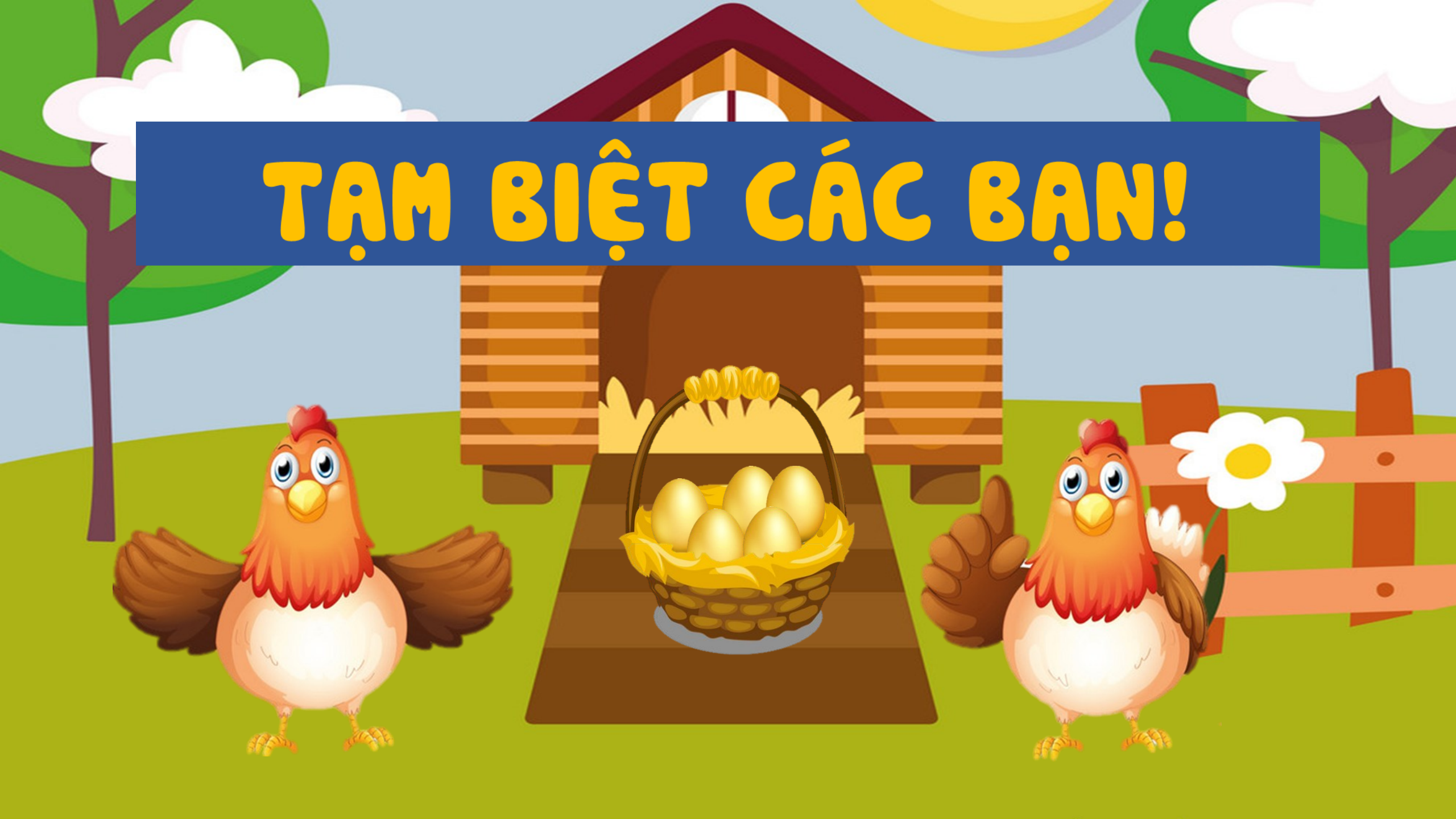

Toán

KI-LÔ-GAM

(Tiết 2)

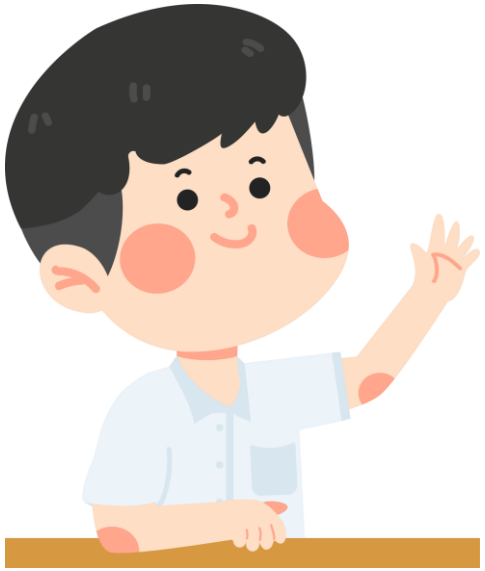

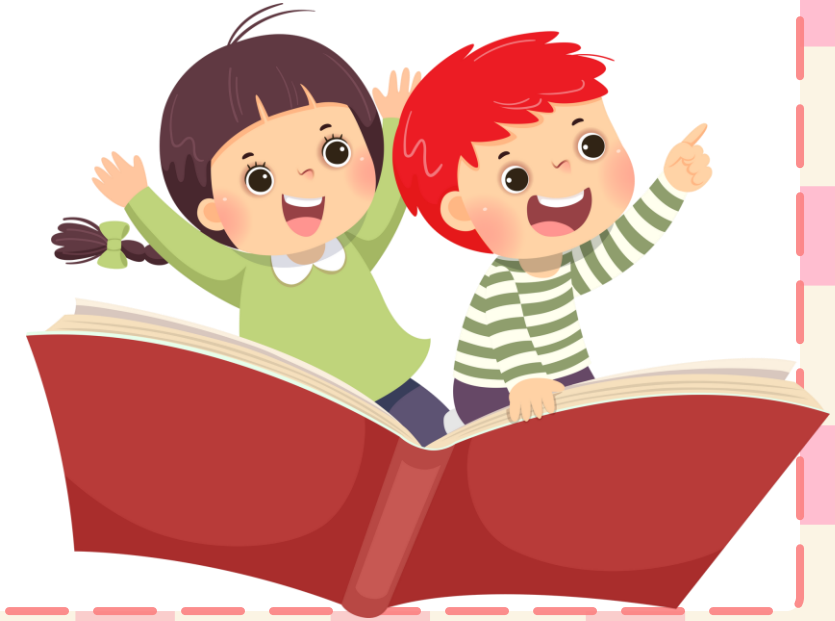

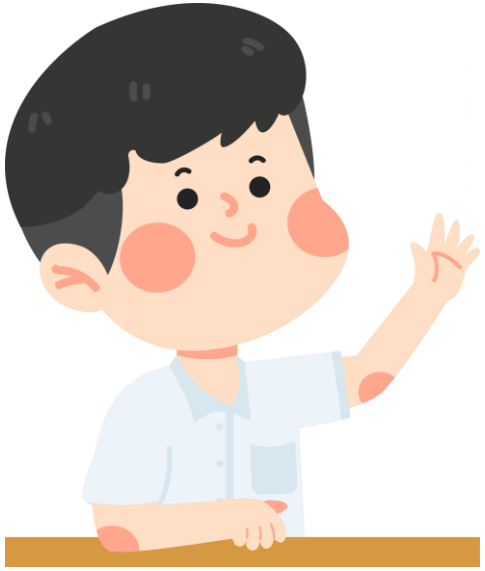

KHÁM PHÁ

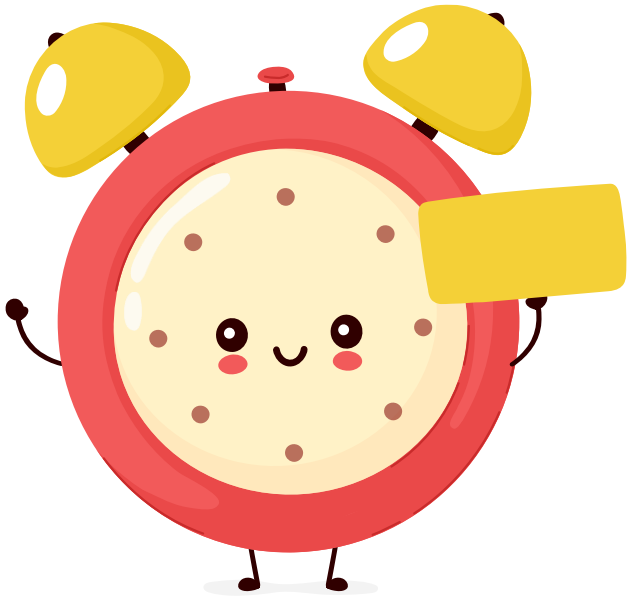

Ki – lô – gam

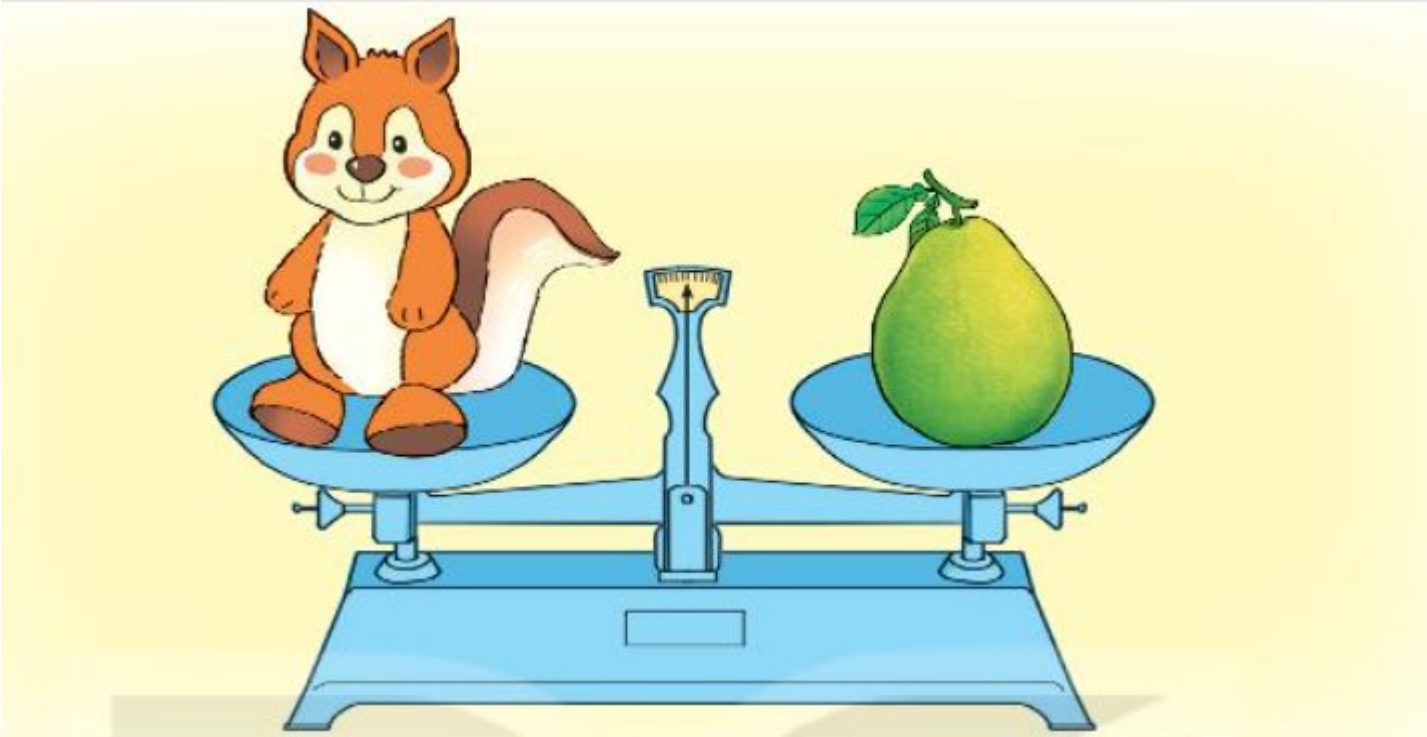

Con sóc cân nặng bằng 1 quả bưởi.

Ki – lô – gam

Khám phá

Đây là quả cân 1 ki – lô – gam:

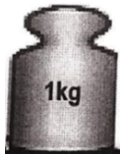

Ki – lô – gam viết tắt là ***kg***.

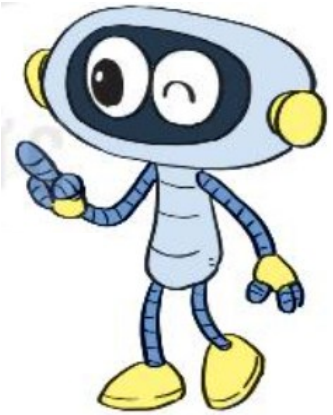

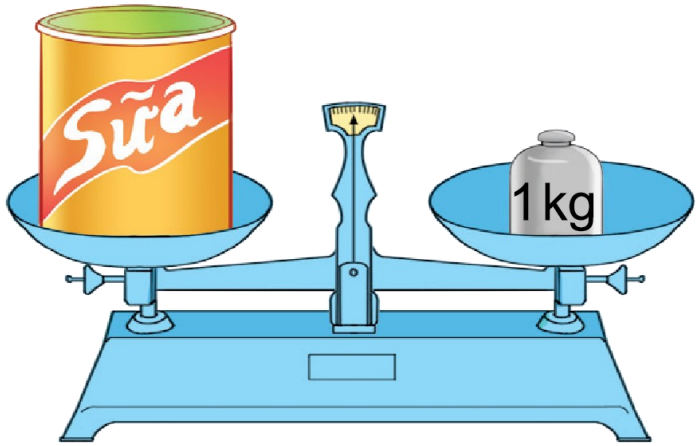

Hộp sữa cân nặng 1 kg.

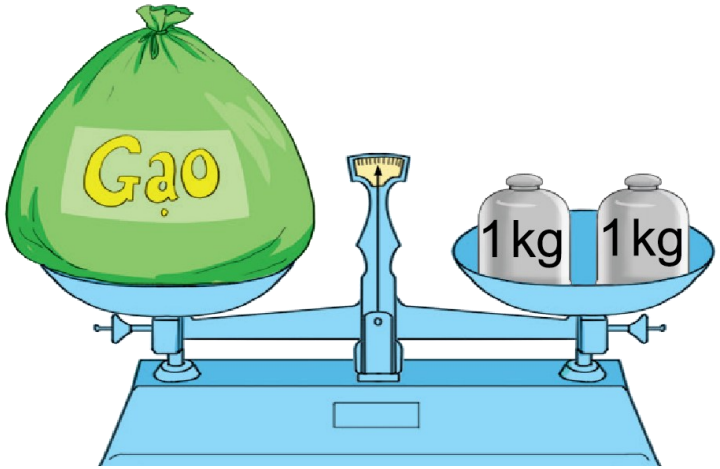

Túi gạo cân nặng 2 kg.

Ki-lô-gam

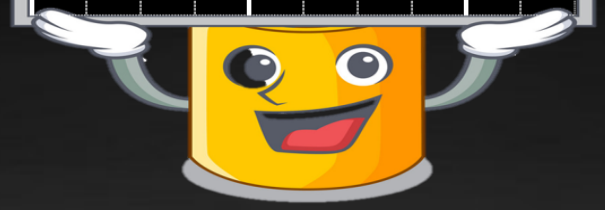

Ki-lô-gam là đơn vị đo khối lượng, viết tắt là kg.

kg

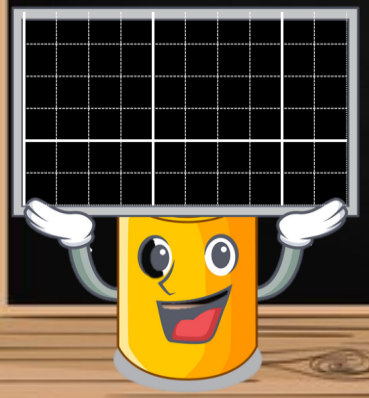

HOẠT ĐỘNG

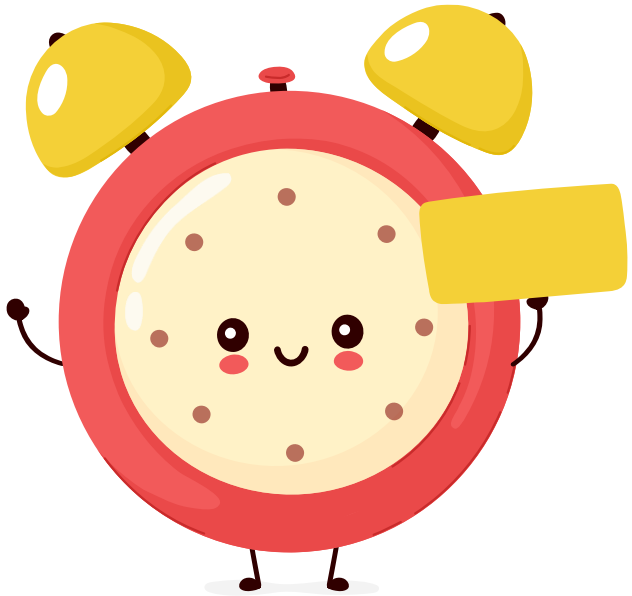

hoạt động

1

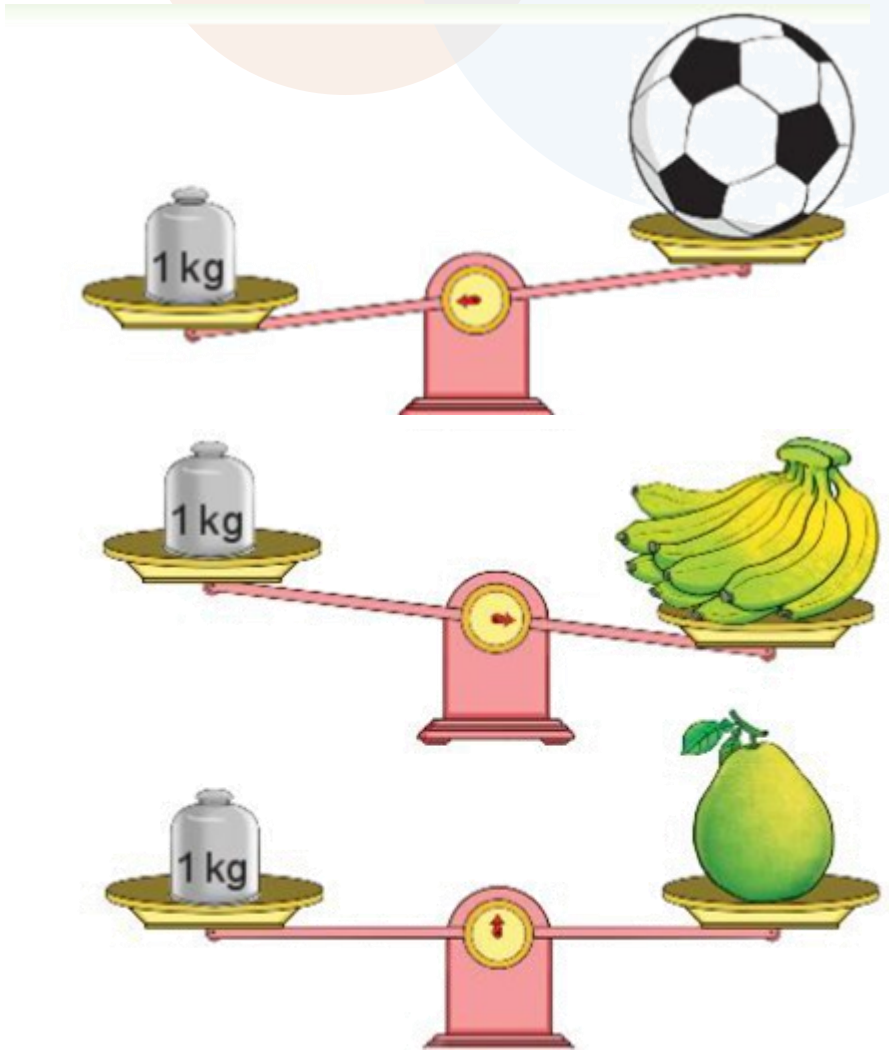

Đ, S ?

a) Quả bóng nhẹ hơn 1 kg. S

b) Nải chuối nặng hơn 1 kg. Đ

c) Quả bưởi cân nặng 1 kg. Đ

d) Quả bóng nặng bằng quả bưởi. S

e) Nải chuối nặng hơn quả bưởi. Đ

2 Đọc cân nặng của mỗi quả hoặc đồ vật dưới đây.

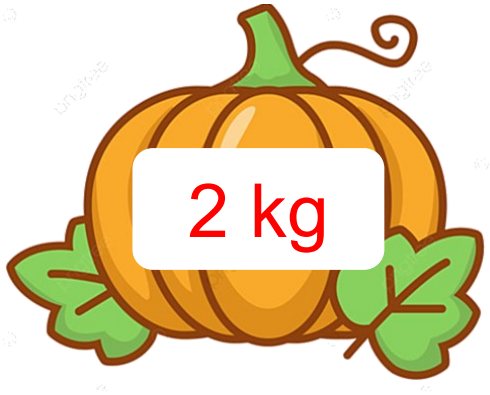

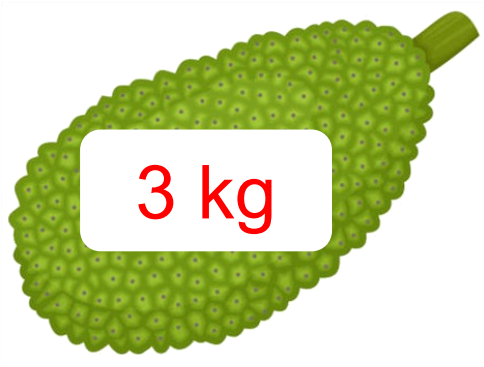

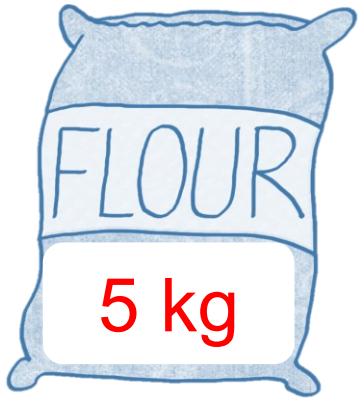

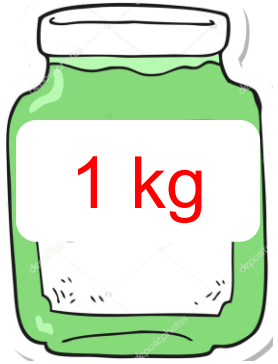

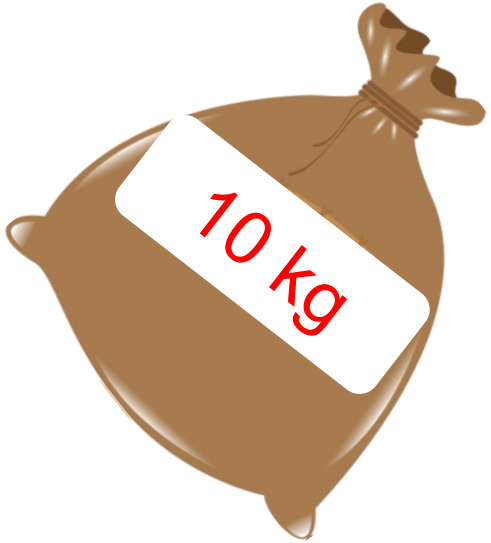

3 Quan sát tranh rồi trả lời câu hỏi

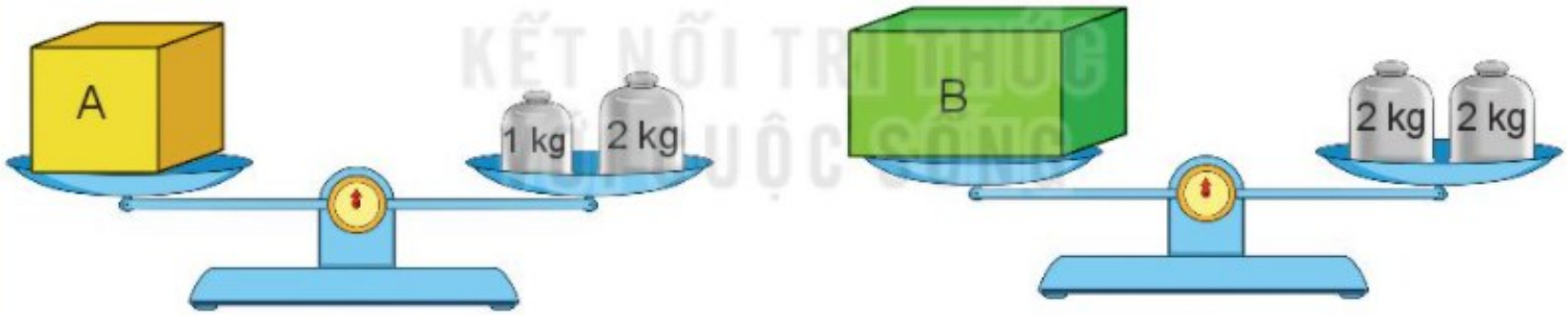

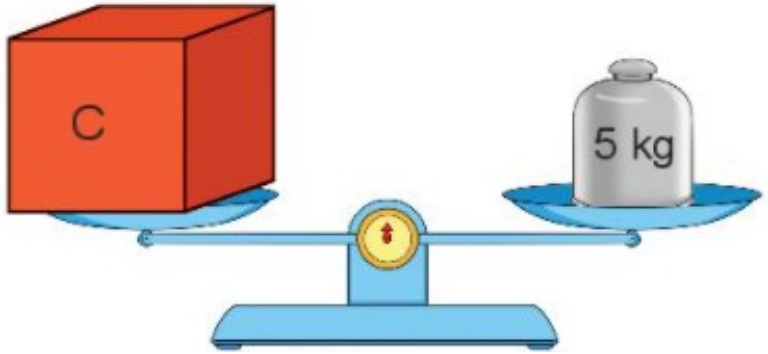

a) Số?

Hộp A cân nặng 3 kg.

Hộp B cân nặng 4 kg.

Hộp C cân nặng 5 kg.

b) Hộp nào nặng nhất? → Hộp C

Hộp nào nhẹ nhất? → Hộp A

VẬN DỤNG

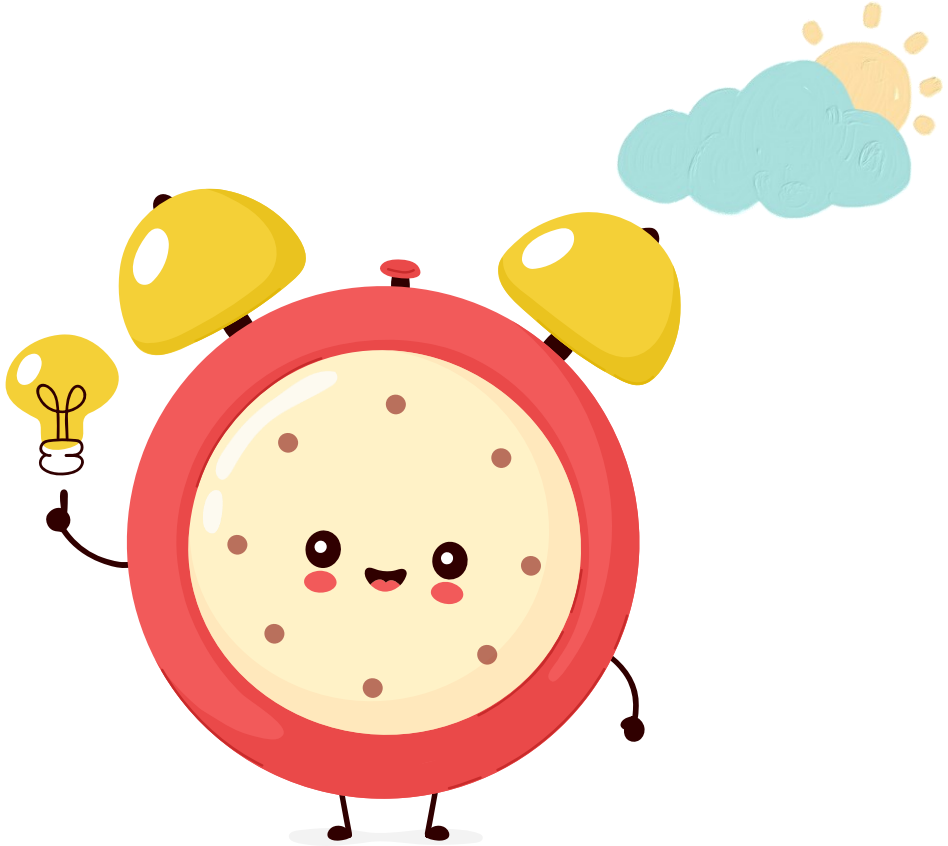

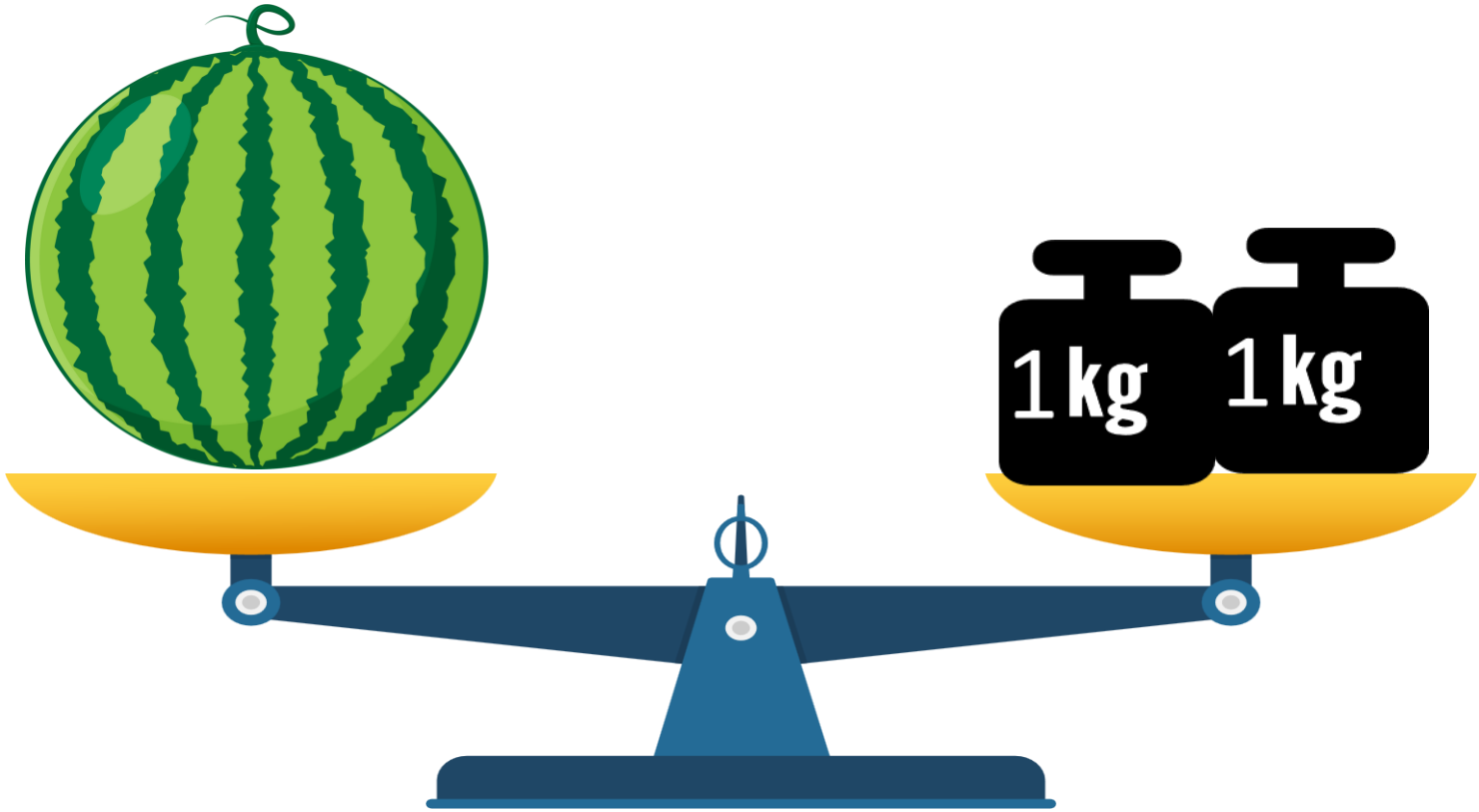

Quả dưa hấu nặng...2...kg

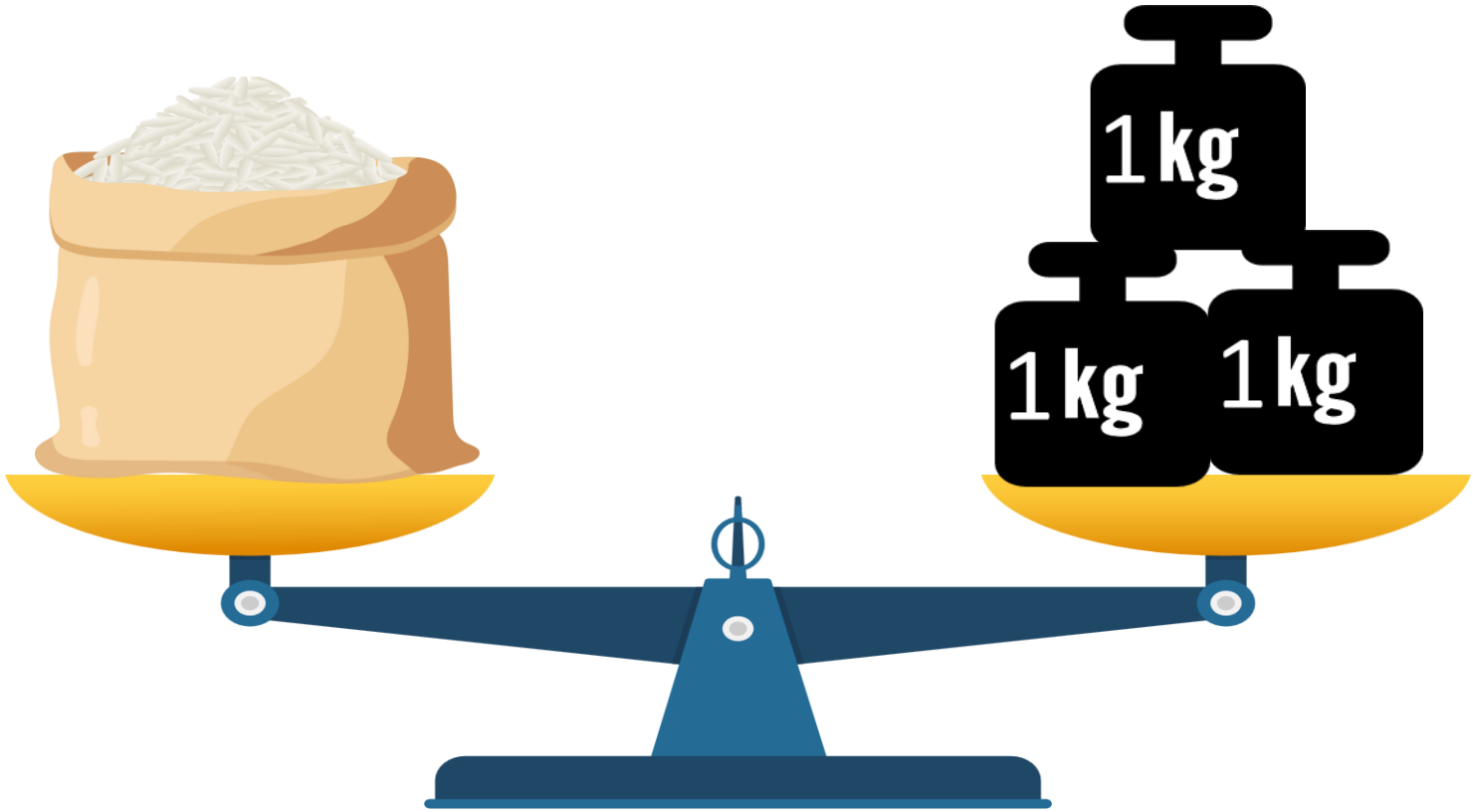

Bao gạo cân nặng....3...kg

Em về nhà tự cân cân nặng của mình và nói cho người thân nghe

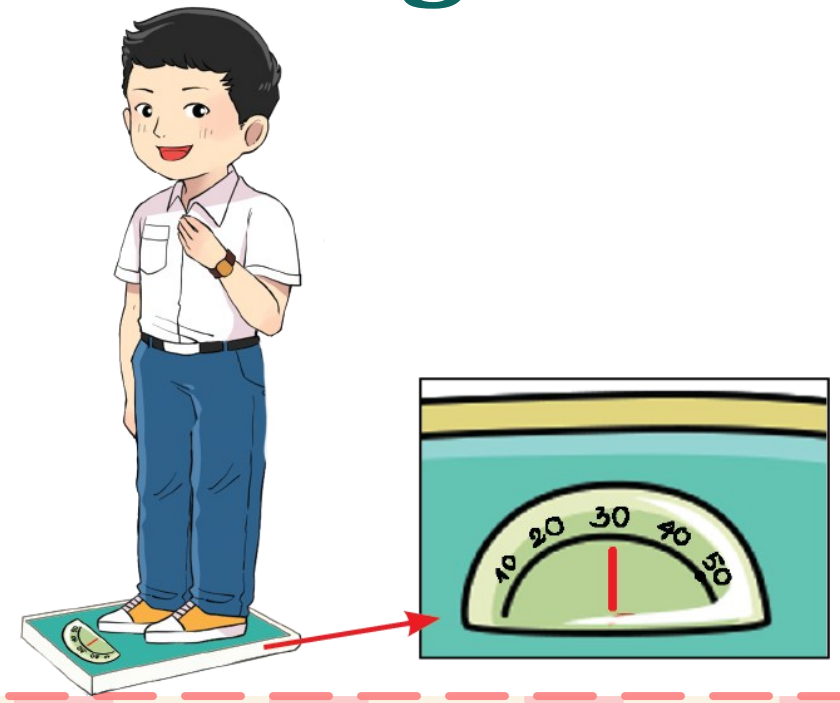

Toán

CHÚC CÁC EM HỌC TỐT!

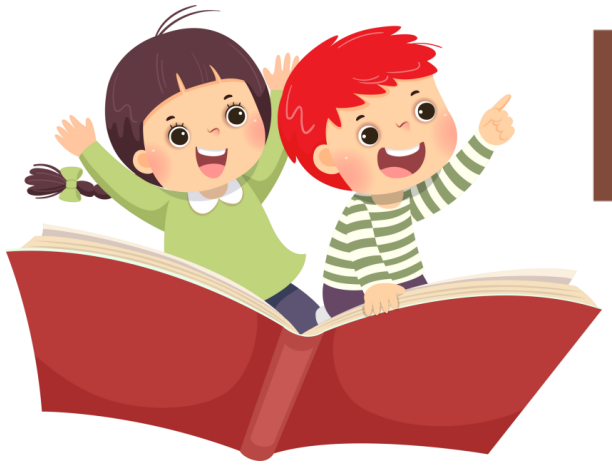

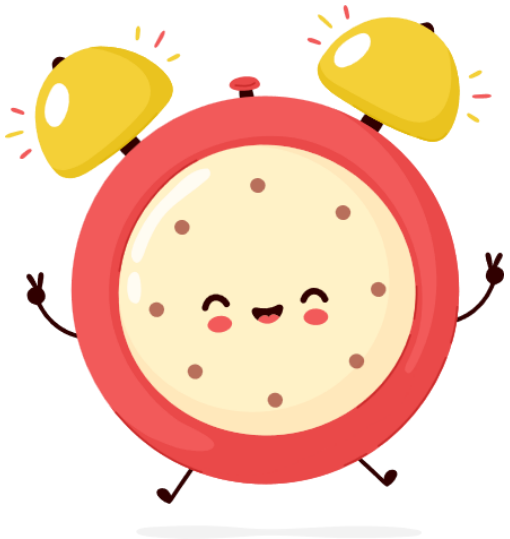